11 класс

11.1

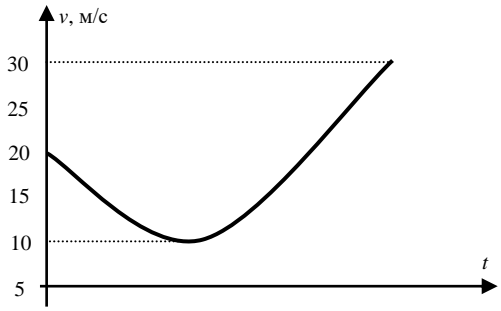

На графике представлена зависимость модуля скорости шарика, брошенного под углом к горизонту с балкона, от момента броска до падения на землю. Определите, под каким углом был брошен шарик, и на какой высоте над землей находится балкон. Сопротивлением воздуха можно пренебречь. g =10 м/с^2.

Возможное решение

При полете тела, брошенного вверх под углом к горизонту, скорость достигает своего минимального значения $v_0 \cos\alpha$ в верхней точке траектории. Из графика находим, что начальная скорость $v_0 = 20$ м/с вдвое больше минимальной и, следовательно, $\alpha = 60^0$. Конечная скорость шарика $u = 30$ м/с. Применяя закон сохранения энергии, связывающий моменты падения и броска: $\frac{mv_0^2}{2} + mgh = \frac{mu^2}{2}$, получаем $h = \frac{u^2 - v_0^2}{2g} = 25$ м.

Критерии оценивания

- связь угла, начальной и минимальной скорости — 3 балла
- нахождение угла — 1 балл
- уравнение закона сохранения энергии — 3 балла
- выражение для высоты балкона — 2 балла
- численное значение высоты — 1 балл

11.2

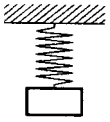

Груз, подвешенный на легкой пружине жесткостью k = 200 Н/м, растягивает ее на x = 2 см. Какую работу необходимо совершить вертикальной силе, приложенной к грузу, чтобы деформация пружины стала вдвое больше начальной?

Возможное решение

Так как изначально груз в равновесии, $mg = kx$. Внешняя сила может как сжимать пружину, так и растягивать. Рассмотрим оба варианта. Закон сохранения энергии при увеличении растяжения имеет вид: $\frac{kx^2}{2} + A_1 + mgx = \frac{k(2x)^2}{2}$, и $A_1 = \frac{1}{2}kx^2 = 0{,}04$ Дж.

Если пружина сжимается от недеформированного состояния на 2x, и груз поднимается на 3x, то закон сохранения энергии имеет вид: $\frac{kx^2}{2} + A_2 = \frac{k(2x)^2}{2} + 3mgx$, и $A_2 = \frac{9}{2}kx^2 =$ $= 0{,}36$ Дж. Во втором случае совершается большая работа. Так же большей работы потребуют варианты, в которых в конечном состоянии груз разгоняется. Следовательно, необходимой (минимальной) работой является 0,04 Дж.

То, что работа при сжатии больше чем при растяжении можно объяснить и без уравнений, тем, что в конечном состоянии потенциальная энергия пружины одинакова, но потенциальная энергия в поле гравитации при подъеме явно больше.

Критерии оценивания

- условие равновесия груза — 1 балл
- явное обоснование необходимости покоя груза в конечном состоянии — 2 балла
- закон сохранения энергии при растяжении — 4 балла

- работа при растяжении 1 балл
- закон сохранения энергии при сжатии 1 балл
- работа при сжатии 1 балл

либо аргументированное обоснование увеличения работы при подъеме 2 балла

11.3

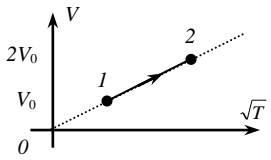

Один моль гелия нагревают в процессе, показанном на диаграмме (V – объём, T – абсолютная температура), увеличивая его объём в два раза. Найдите работу, совершённую газом, и подведённое к нему количество теплоты, если начальная температура гелия $T_0 = 300$ К.

Возможное решение

По уравнению состояния идеального газа $PV = \nu RT$. По условию $V = \alpha\sqrt{T}$. Исключая температуру, получим, что давление линейно зависит от объема $P = \frac{\nu R}{\alpha^2}V$. Работа, совершенная газом, равна $A = V_0\frac{P_0 + 2P_0}{2} = \frac{3}{2}P_0V_0 = \frac{3}{2}\nu RT_0$ =3,74 кДж. Здесь учтено, что $P_0V_0 = \nu RT_0$. Количество теплоты по первому закону термодинамики равно $Q = A + \Delta U = A + \frac{3}{2}(2P_0 2V_0 - P_0V_0) = 6P_0V_0 = 6\nu RT_0 = 15$ кДж.

Критерии оценивания

- записано уравнение Менделеева-Клапейрона 1 балл
- получена зависимость давления от объема 2 балла
- выражение для работы газа 2 балла
- численный ответ для работы 1 балл
- первый закон термодинамики 3 балла
- численный ответ для количества теплоты 1 балл

11.4

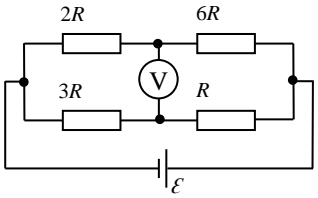

Найдите показания идеального вольтметра в схеме на рисунке, если ЭДС идеального источника $\mathcal{E} = 70$ В. Какими станут показания вольтметра, если его поменять местами с источником?

Возможное решение

Ток, текущий через идеальный вольтметр, пренебрежимо мал, поэтому можно считать, что ток I в верхней ветви в два раза меньше, чем в нижней, и равен $I = \frac{1}{8R}\mathcal{E}$. Разность потенциалов между точками подсоединения вольтметра $4IR$, следовательно, показание вольтметра $U_{V1} = \mathcal{E}/2 = 35$ В.

Если поменять местами источник и вольтметр, то сопротивления параллельных ветвей будут относиться как 5 к 7, и если по правой ветви идет ток $5I$, то по левой пойдет $7I$, причем $\mathcal{E} = 35IR$, а разность потенциалов точек подсоединения вольтметра $16IR$, откуда $U_{V2} = \frac{16}{35}\mathcal{E} = 32$ В.

Критерии оценивания

- учет идеальности вольтметра 2 балла
- выражения для токов в ветвях в первом случае 2 балла

- выражение для разности потенциалов в первом случае 1 балл
- численное значение первого показания вольтметра 1 балл
- выражения для токов в ветвях во втором случае 2 балла
- выражение для разности потенциалов во втором случае 1 балл
- численное значение второго показания вольтметра 1 балл